1-

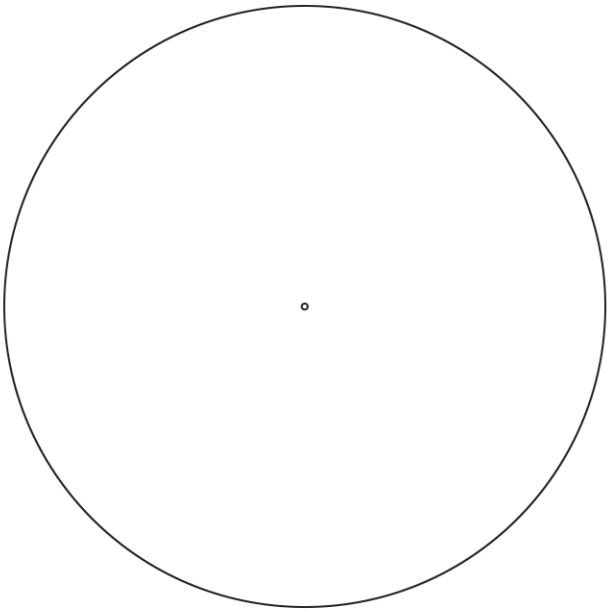

Trazar un heptágono regular inscrito en la circunferencia dada.

2-

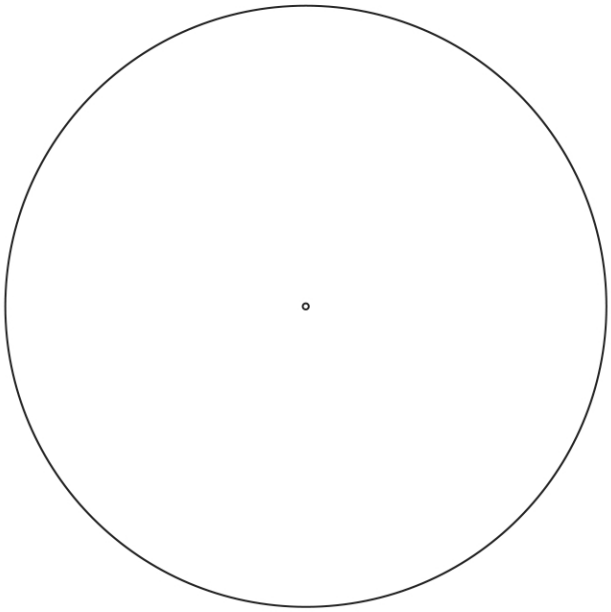

Trazar un octógono regular inscrito en la circunferencia dada.

3-

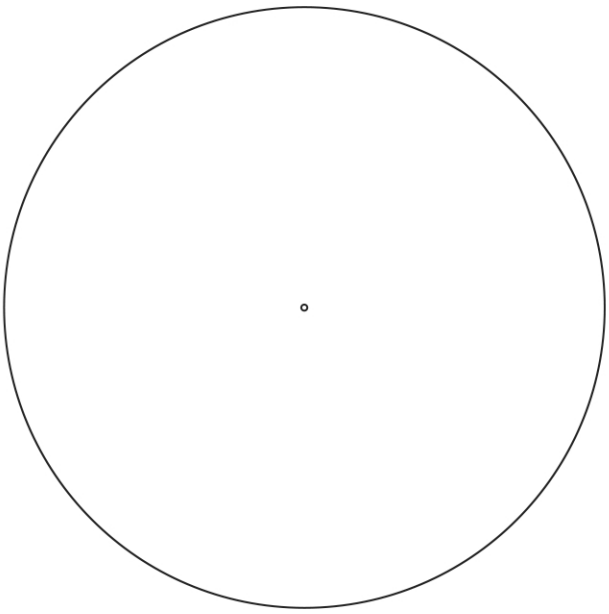

Trazar un eneágono regular inscrito en la circunferencia dada.

4-

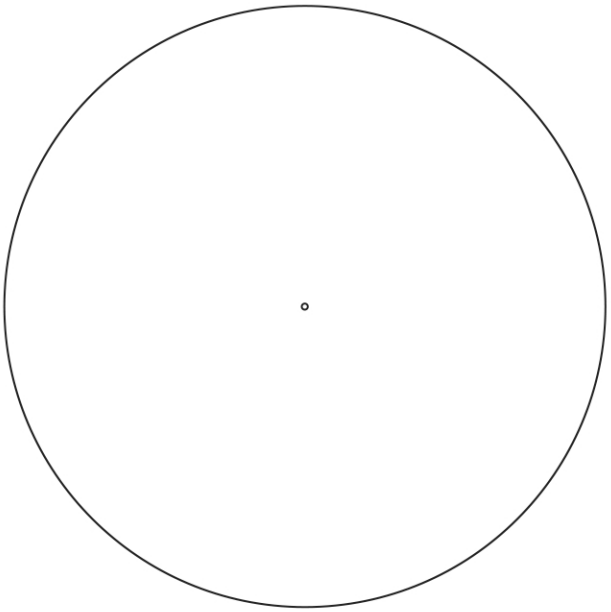

Trazar un decágono regular inscrito en la circunferencia dada.

Nombre:

Grupo: