1-

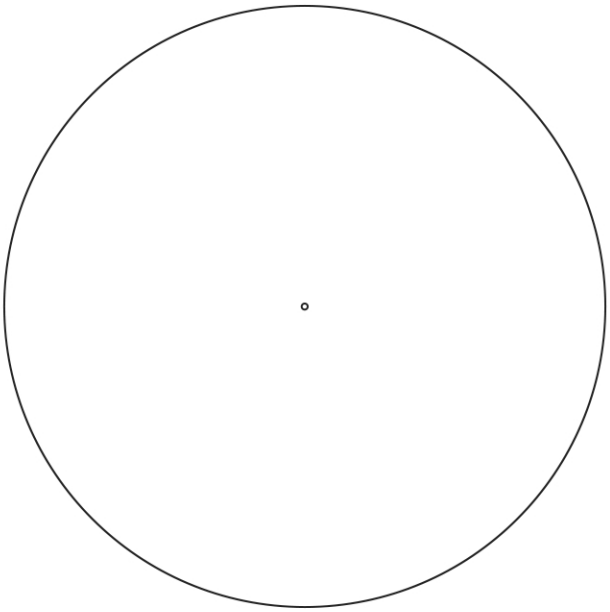

Trazar un triángulo equilátero inscrito en la circunferencia dada.

2-

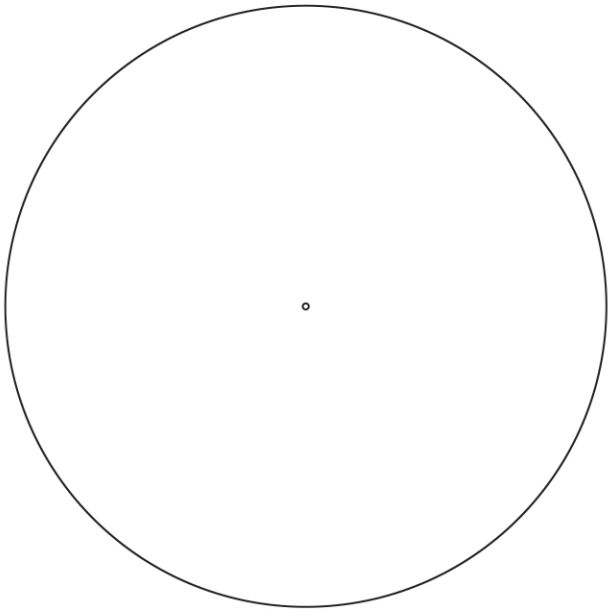

Trazar un cuadrado inscrito en la circunferencia dada.

3-

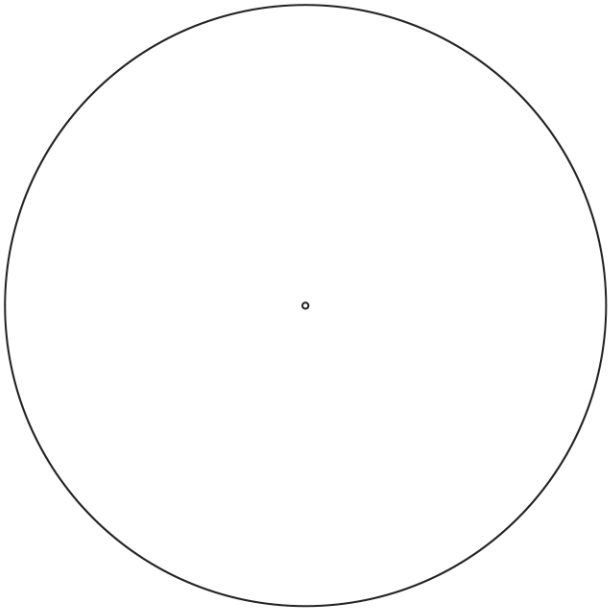

Trazar un pentágono regular inscrito en la circunferencia dada.

4-

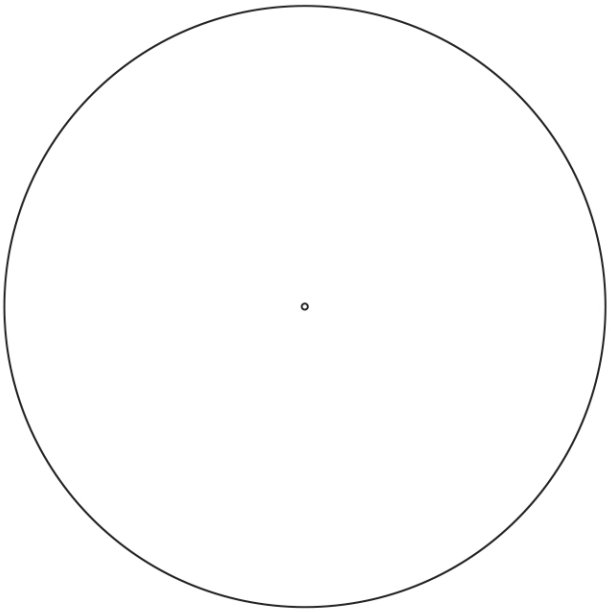

Trazar un hexágono regular inscrito en la circunferencia dada.

Nombre:

Grupo: